「垂直・平行と四角形」　つなげる広げるシート

4年　名前＿＿＿＿＿＿＿＿＿＿

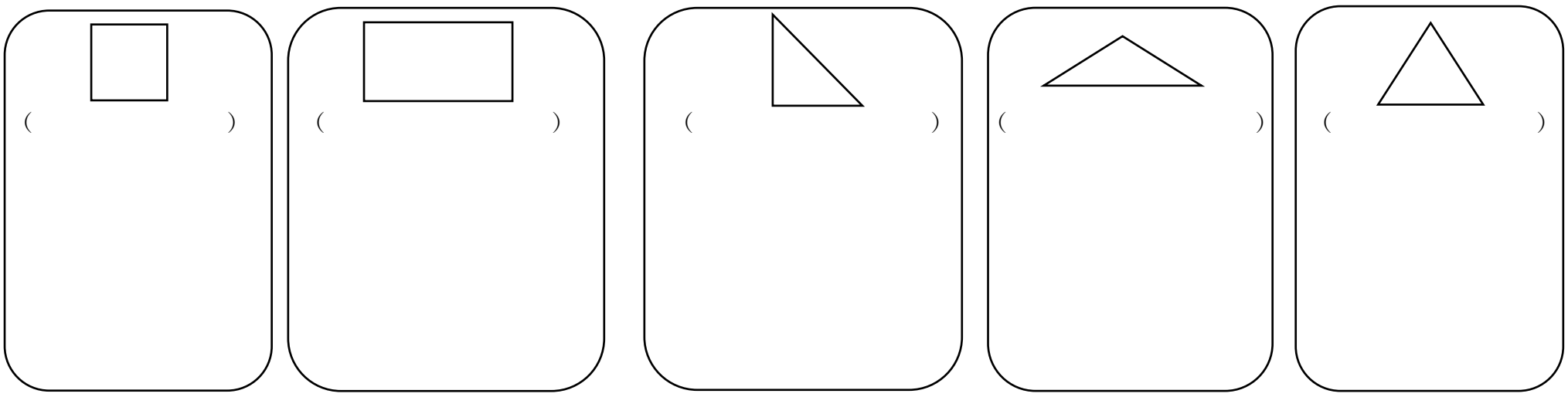

〔今までに学習したこと〕　○直角・・・＿＿＿＿＿＿＿＿　○辺・・・＿＿＿＿＿＿＿＿　○ちょう点・・・＿＿＿＿＿＿＿＿

1

着目した視点（見方）

2

着目した視点（見方）

3　　な直線のかき方

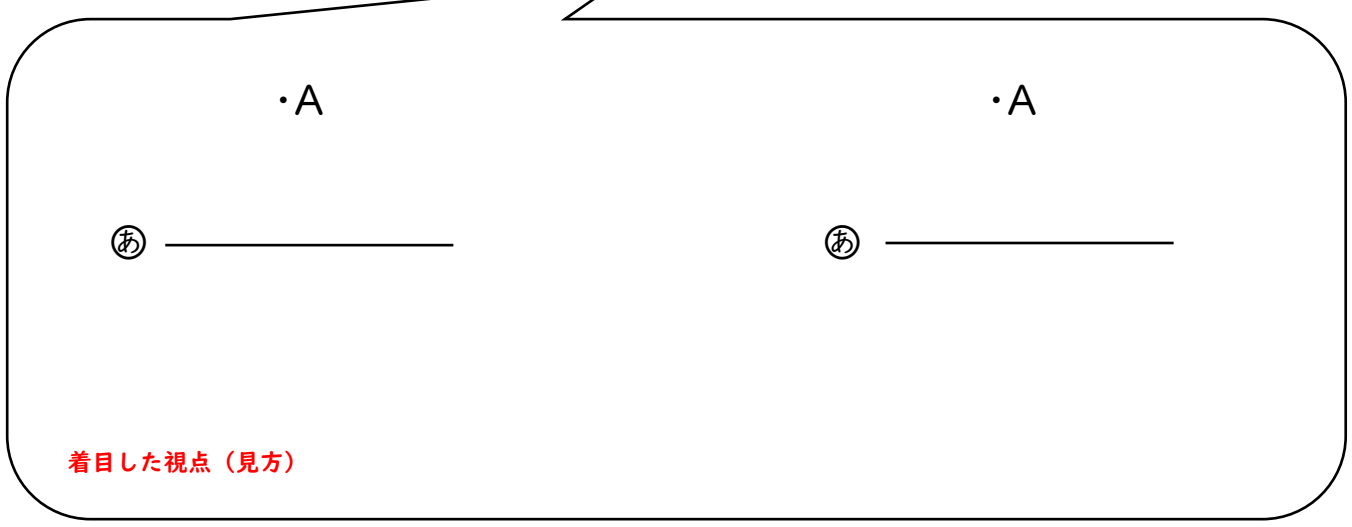

4　長方形のかき方

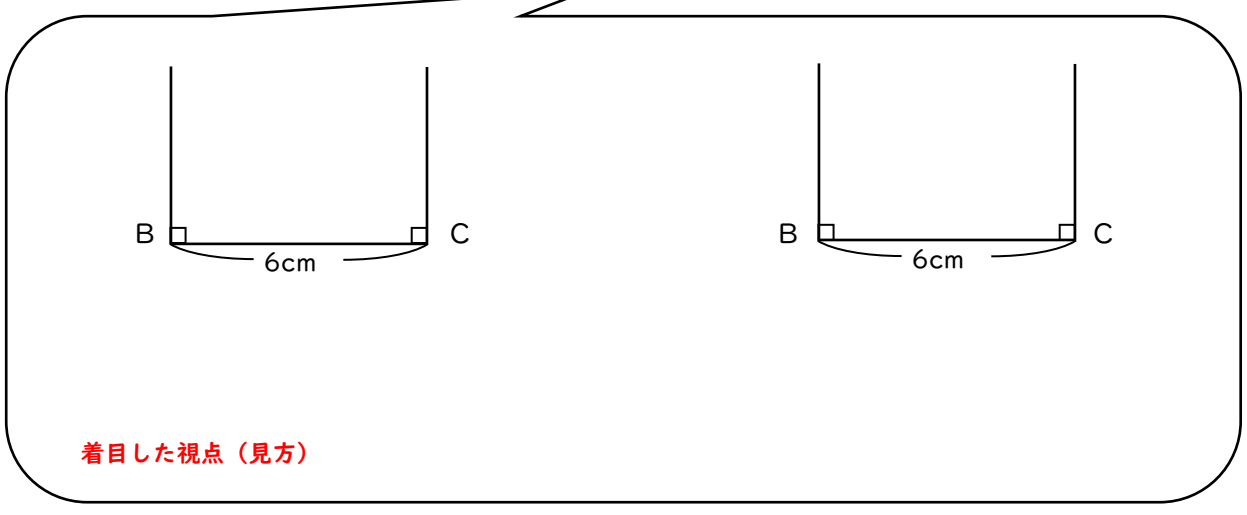

5　方がん紙を使って

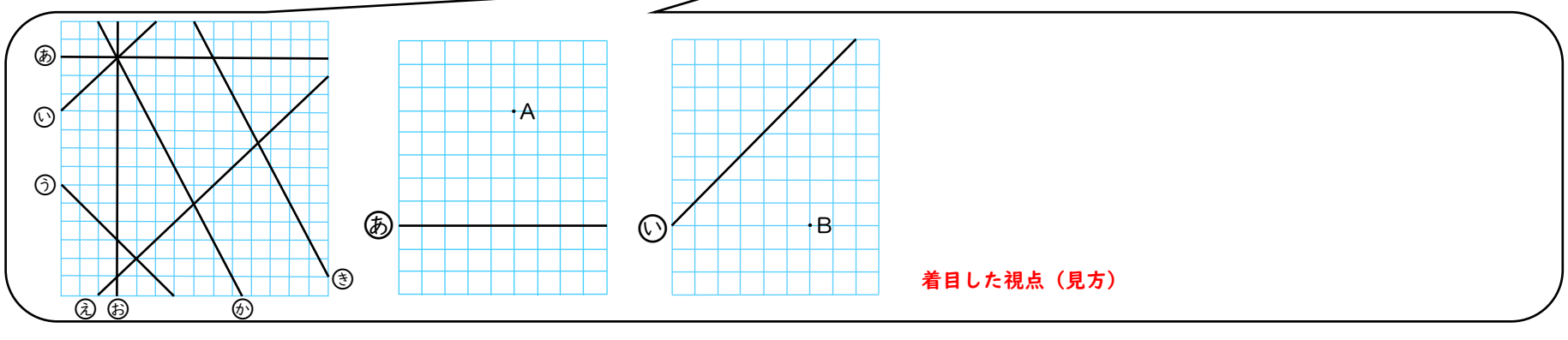

6 と

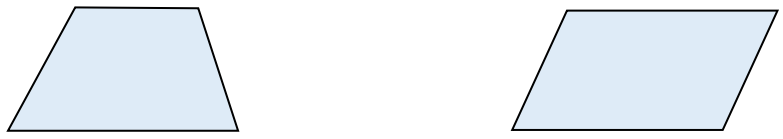

着目した視点（見方）

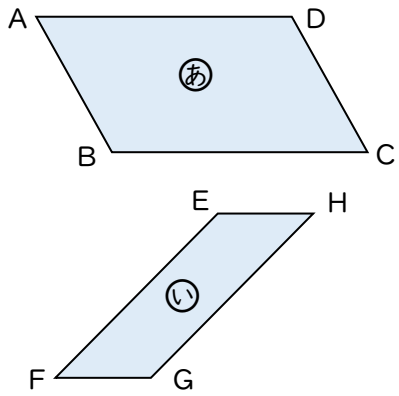

7 の性質

着目した視点（見方）

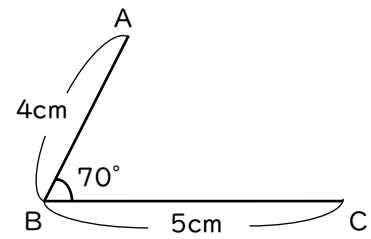

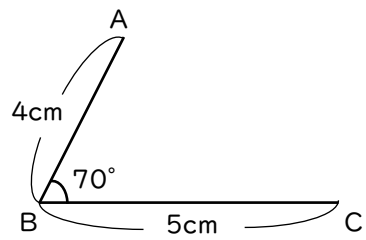

8 のかき方

着目した視点（見方）

9

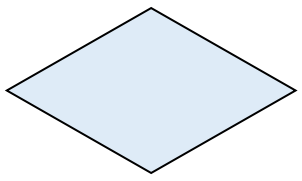

着目した視点（見方）

10

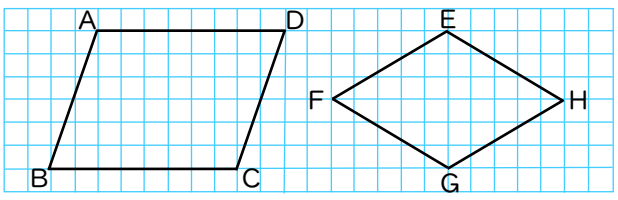

着目した視点（見方）

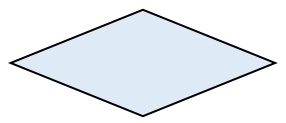

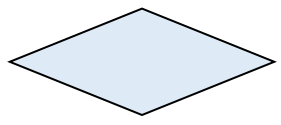

11 で切った形

着目した視点（見方）

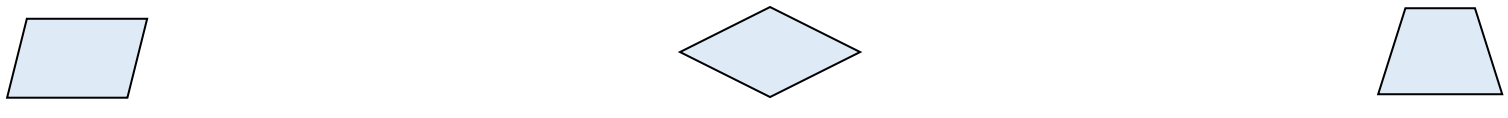

12 しきつめ

着目した視点（見方）